ACTIVIDADES

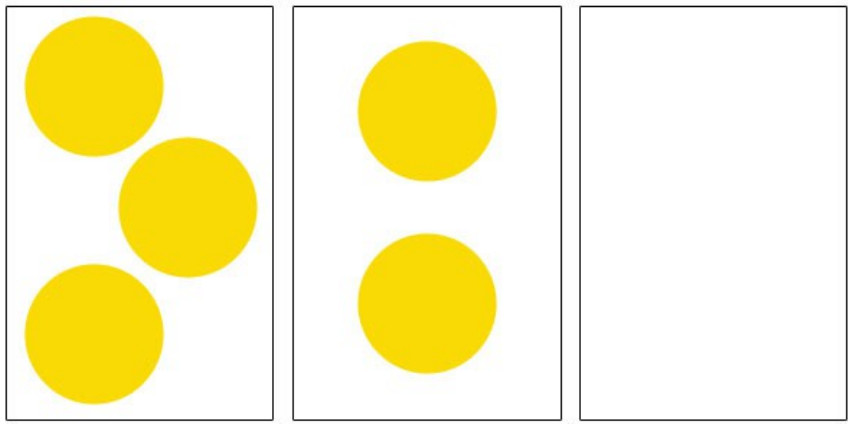

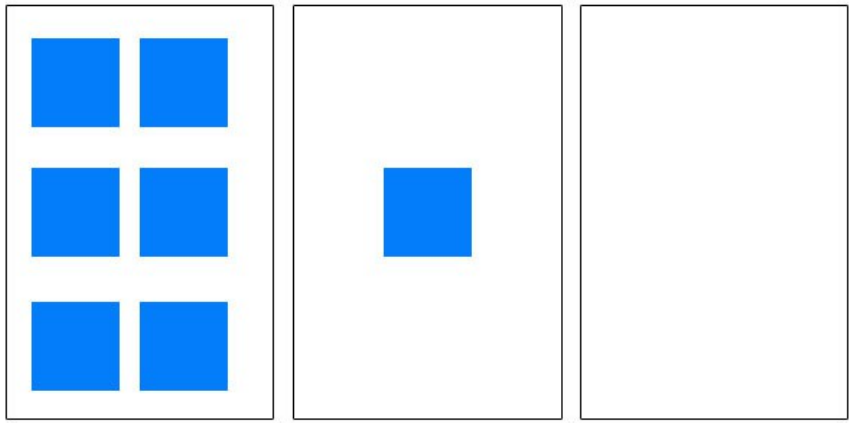

- Haz la suma y dibuja los elementos de la imagen

3 + 2 = ……

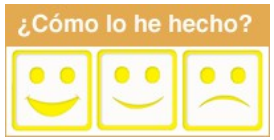

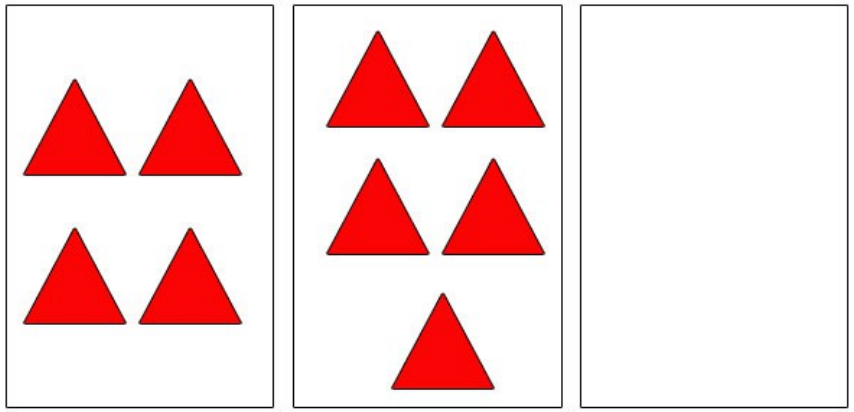

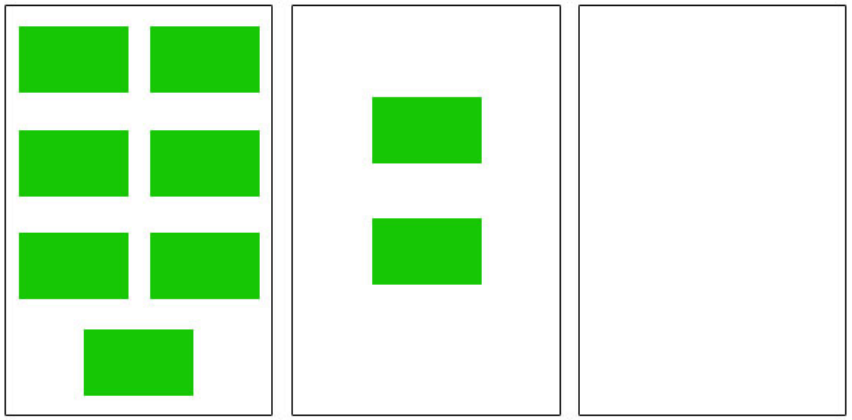

6 + ….. = …..

…. + …. = ….

…. + …. = ….

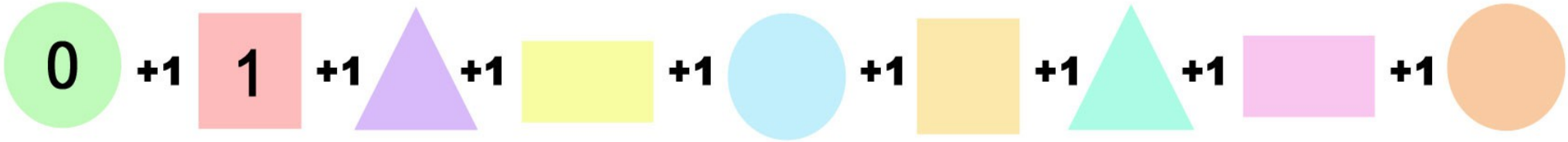

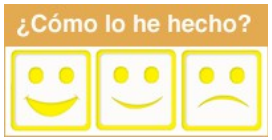

- Sigue la serie: suma de uno en uno y pon el número en la figura siguiente

conmishijos