
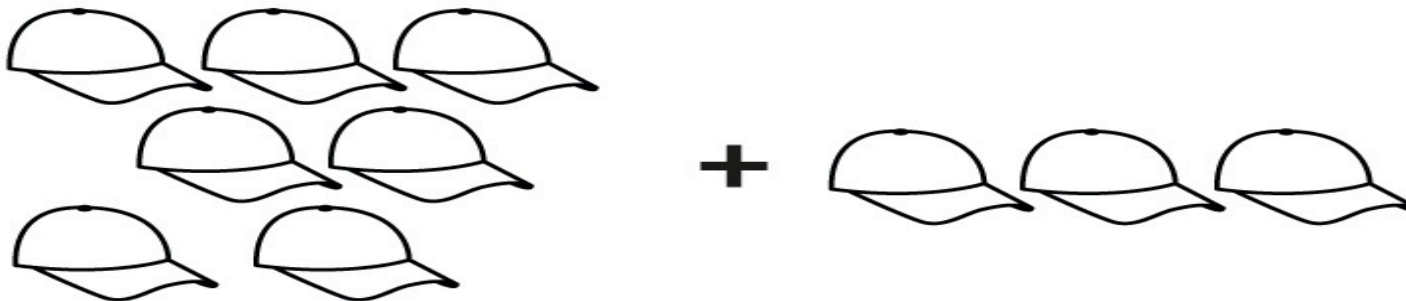


ACTIVIDADES

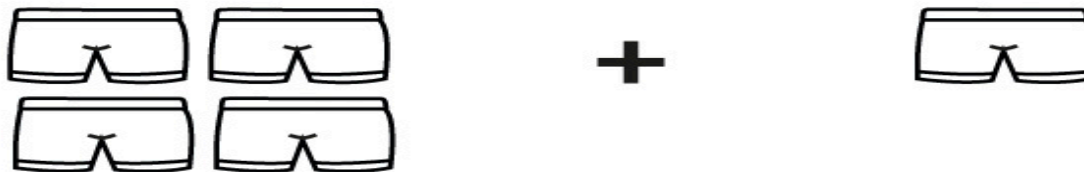
- ✓ Completa con las frutas y los números que faltan para poder realizar las sumas.
- ✓ Escribe los números que faltan y realiza las sumas.



$$5 + 2 = \underline{\quad}$$



$$7 + \underline{\quad} = \underline{\quad}$$



$$\underline{\quad} + \underline{\quad} = \underline{\quad}$$

¿Cómo lo he hecho?

