5 AÑOS

ACTIVIDADES

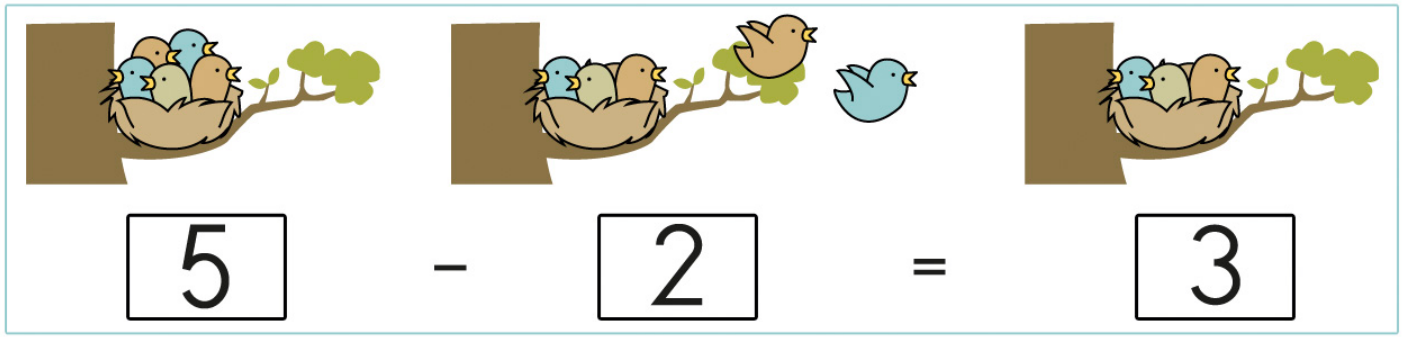

✓Observa el ejemplo y después escribe los números que faltan y resuelve las restas.

5 – 2 = 3

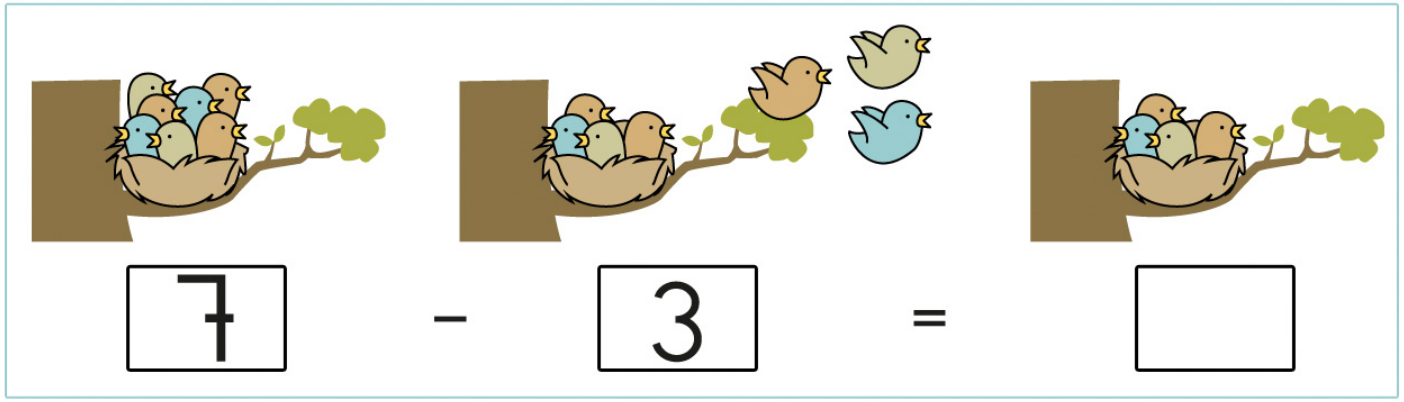

7 – 3 = ☐

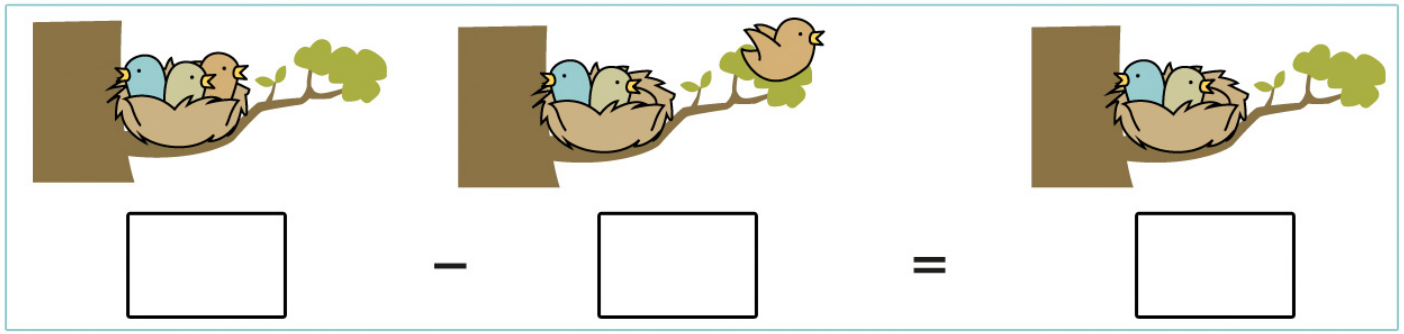

☐ – ☐ = ☐

¿Cómo lo he hecho?

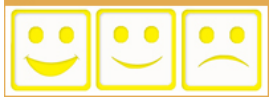

conmishijos